دوسية الواجبات البيتية للروضة

مادة الرياضيات

إعداد
المعلمة فاديه القضاة

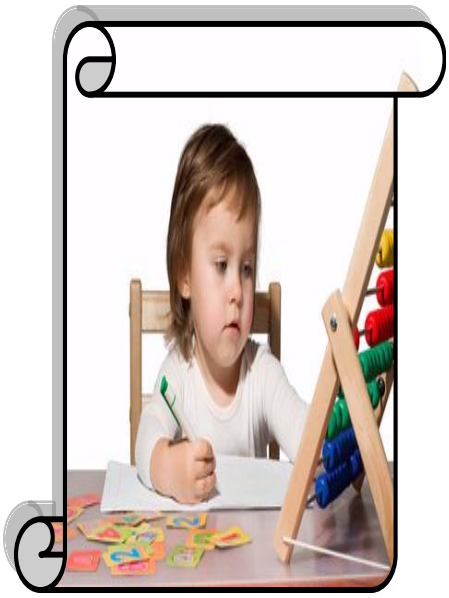

اسم الطالب:

الشعبة:

لون الرقم (١) يا فنان 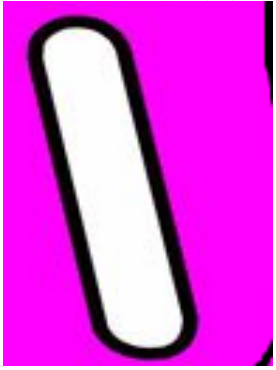	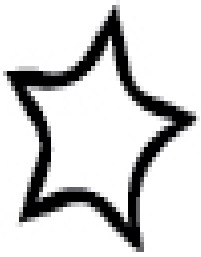

**** أكتب العدد المناسب أسفل الصورة**

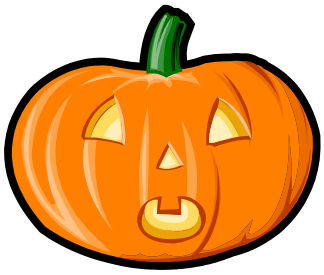	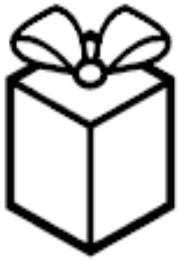	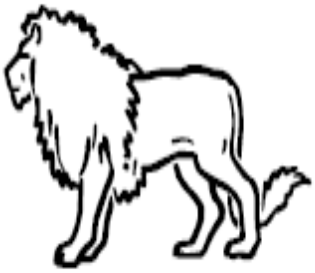

****ضع دائرة حول العدد (١):**

٢ ٤ ١ ٨ ٥ ١ ٣ ٧ ٨ ١

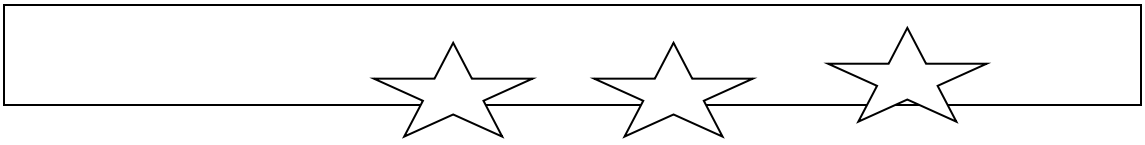

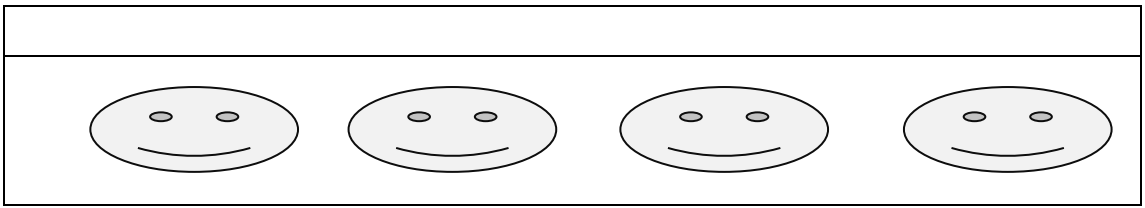

**** أحصر العدد (١) من كل مجموعة**

**أكتب بخطك الجميل الرقم (١)

١	١	١	١	١

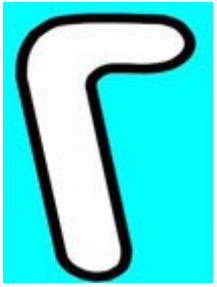

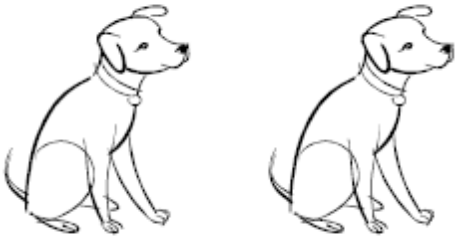

لون الرقم (٢) يا فنان

أكتب العدد المناسب أسفل الصورجظ ة

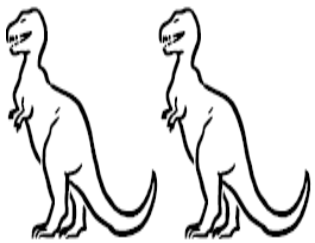	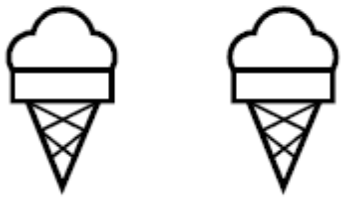	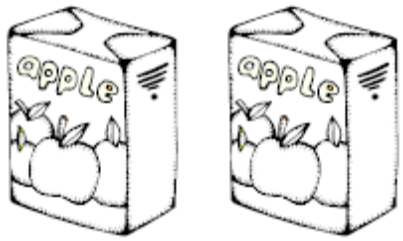

**ضع ◯ حول العدد (٢):

٢ ٤ ١ ٨ ٢ ١ ٣ ٢ ٨ ١

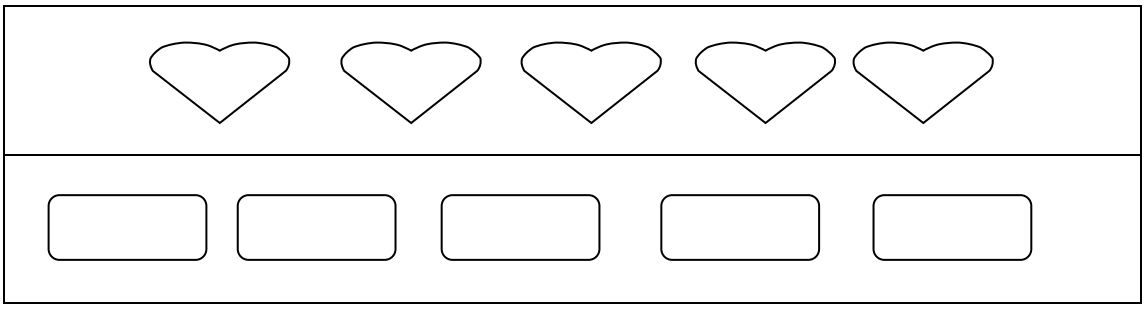

** أحصر وفق العدد (٢) من كل مجموعة

**أكتب بخطك الجميل الرقم (٢)

٢	٢	٢	٢	٢

مراجعة

** ضع ◯ ل الرقم المناسب

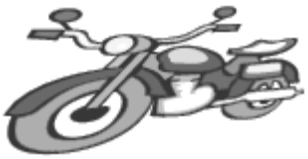	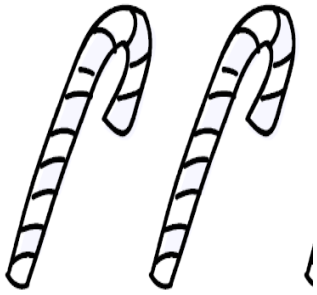	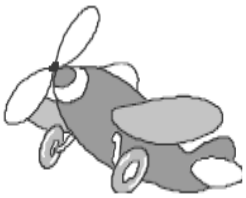	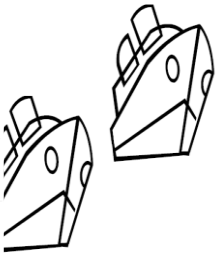
١ ٢	١ ٢	١ ٢	١ ٢

** أكتب الرقم المناسب أسفل الصورة:

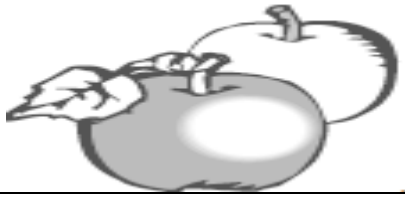	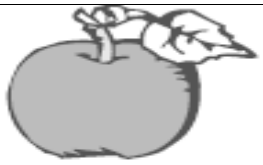

** أحصر وفق الرقم

٢	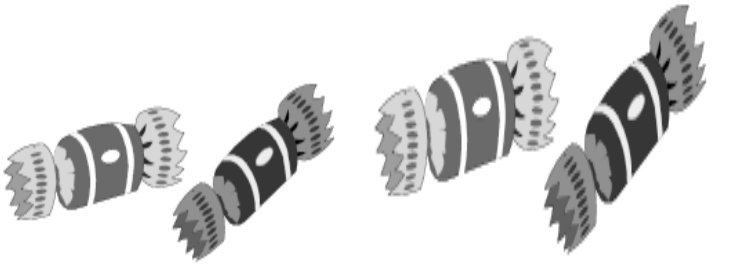
١	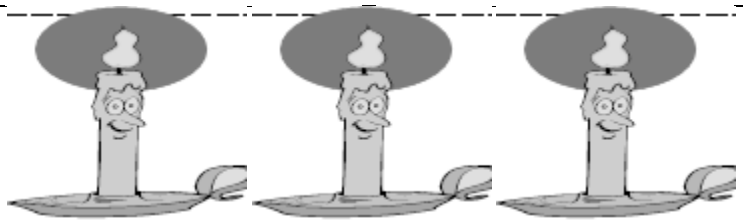

**أكتب بخطك الجميل الرقم (٢)

١	١	٢	٢

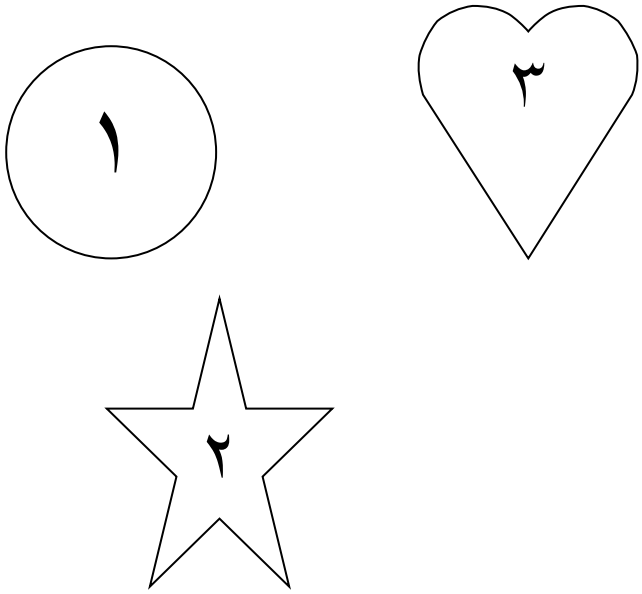

**هيا أيها البطل لون الشكل الذي يحتوي على الرقم (١) والرقم (٢)

لون الرقم (٣) يا فنان 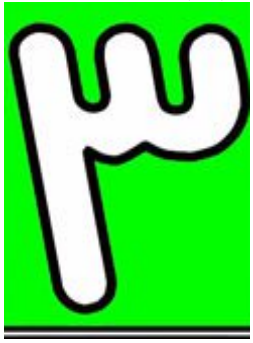	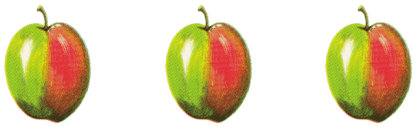

أكتب العدد المناسب أسفل الصورة

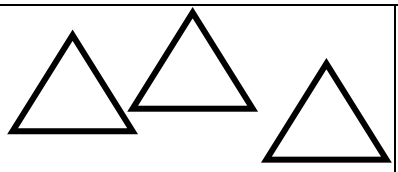	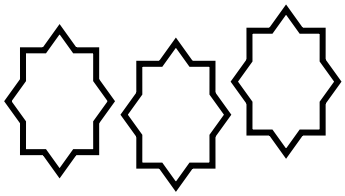	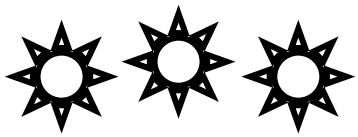

**ضع ◯ حول العدد (٣):

٢ ٣ ٤ ٣ ٥ ٨ ٦ ٣ ٧

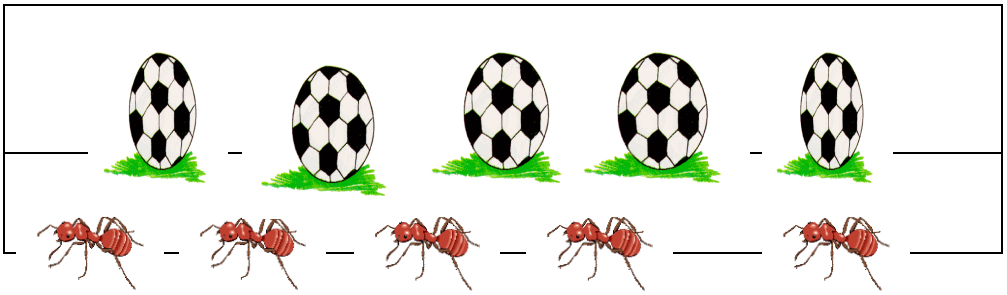

** أحصر العدد (٣) من كل مجموعة

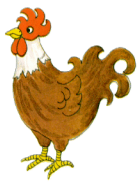

**أكتب بخطك الجميل الرقم (٣)

٣	٣	٣	٣	٣

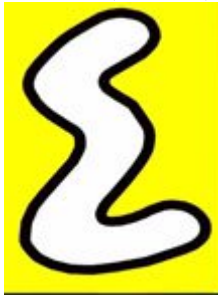

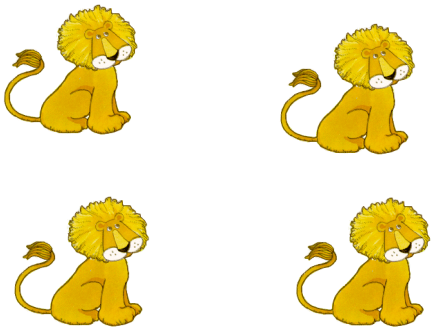

لون الرقم (٤) يا فنان

** أكتب العدد المناسب أسفل الصورة

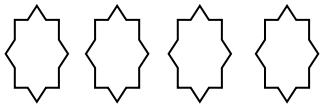	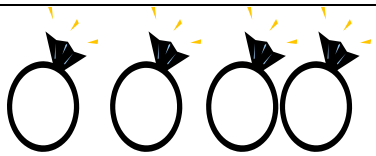	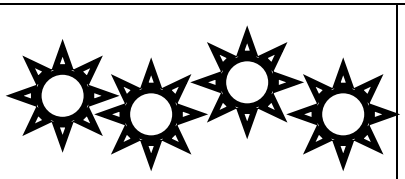

** ضع ◯ حول العدد (٤):

٤ ٣ ٤ ٣ ٥ ٨ ٤ ٣ ٧ ٤

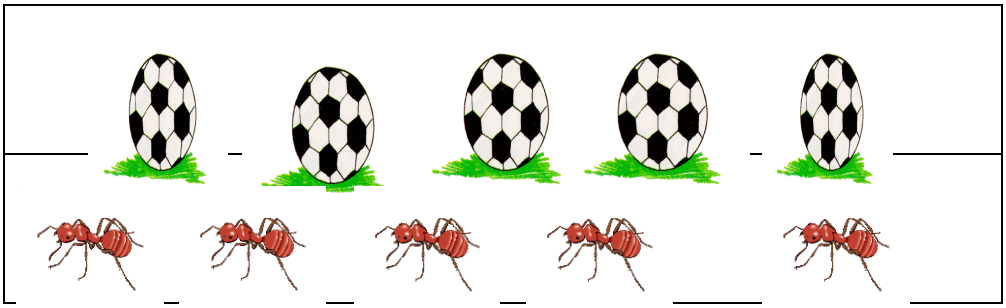

** أحصر وفق العدد (٤) من كل مجموعة

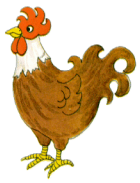

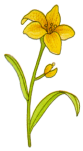

**أكتب بخطك الجميل الرقم (٤)

٤	٤	٤	٤	٤

مراجعة

** ضع ◯ حول الرقم المناسب

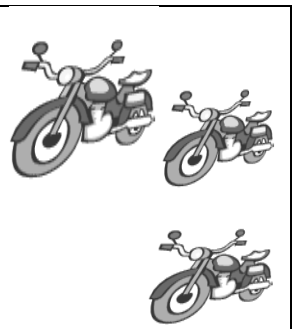	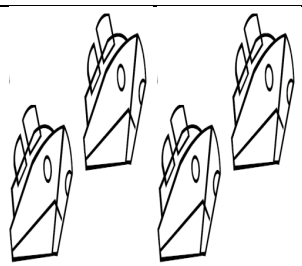	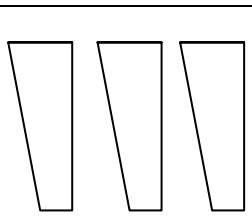	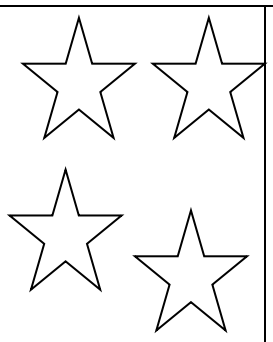
٣ ٤	٣ ٤	٣ ٤	٣ ٤

** أكتب الرقم المناسب أسفل الصورة:

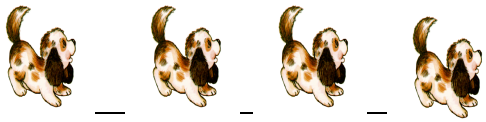	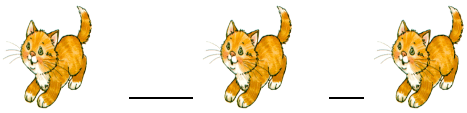
_ _ _ _	_ _ _

** أحصر وفق الرقم

٣	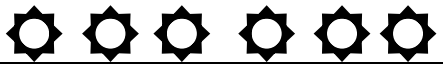
٤	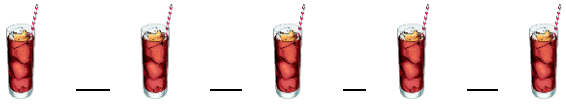

**أكتب بخطك الجميل الرقم

٣	٣	٤	٤

**هيا أيها البطل لون الشكل الذي يحتوي على الرقم (٣) والرقم (٤)

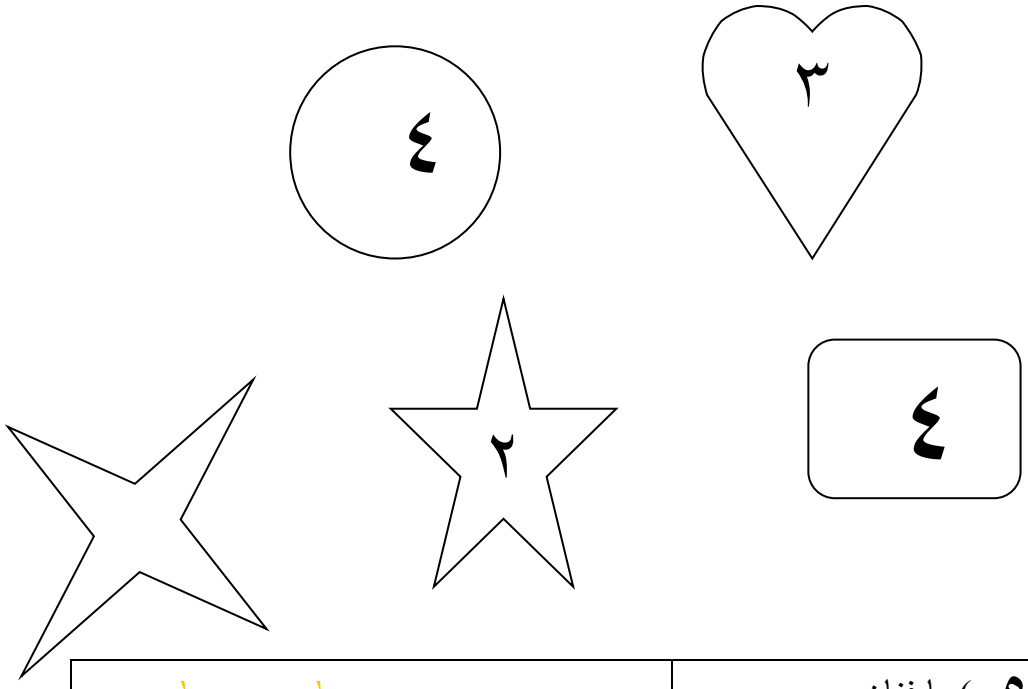

ن الرقم (٥) يا فنان	

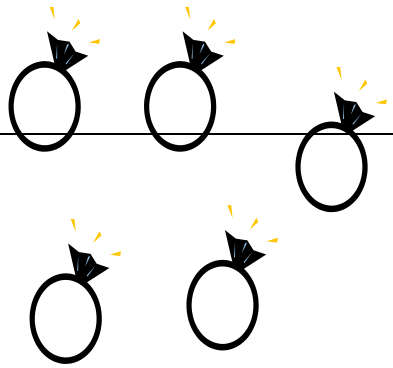

	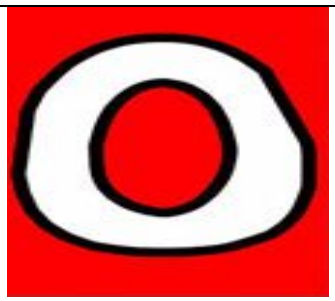

** أكتب العدد المناسب أسفل الصورة

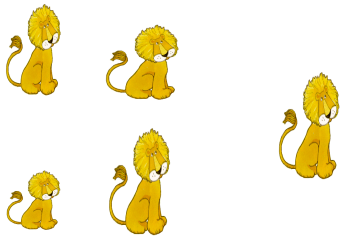	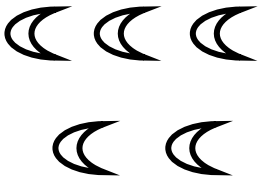	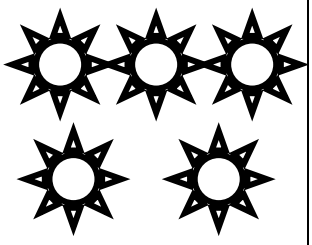

**ضع ◯ حول العدد (٥):

٤ ٥ ٣ ٤ ٨ ٥ ٣ ٤ ٥ ٤

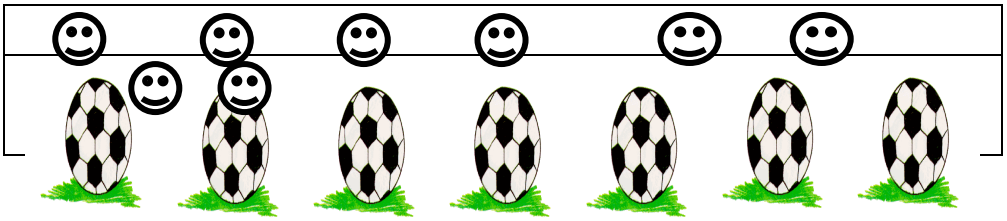

** أحصر العدد (٥) من كل مجموعة

**أكتب بخطك الجميل الرقم (٥)

٥	٥	٥	٥	٥

لون الرقم (٦) يا فنان

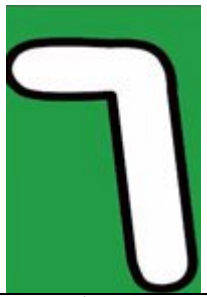

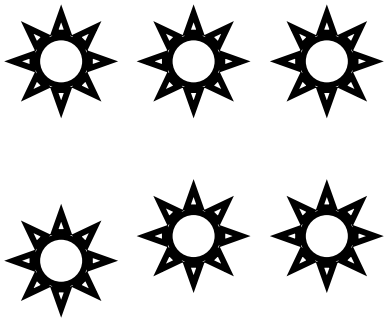

** أكتب العدد المناسب أسفل الصورة

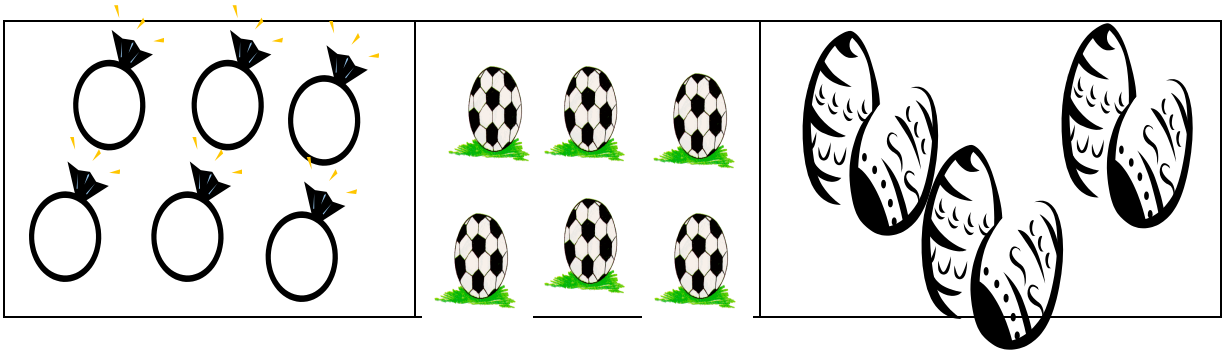

**ضع ⬭ حول العدد (٦):

٢ ٦ ٤ ٦ ٥ ٦ ٤ ٣ ٦ ٢

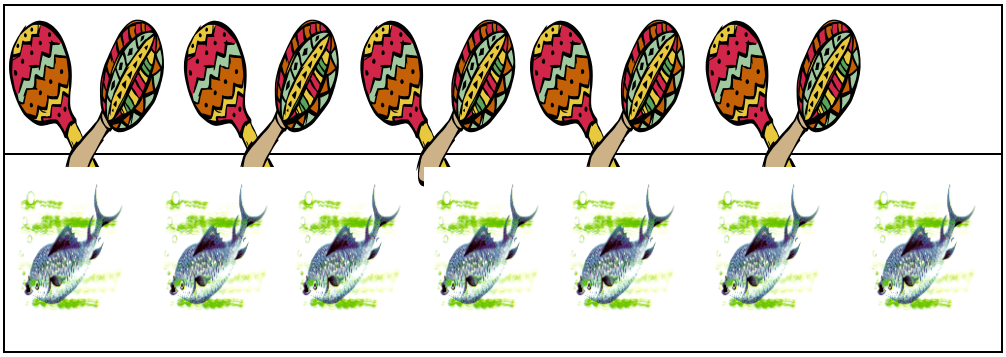

** أحصر العدد (٦) من كل مجموعة

**أكتب بخطك الجميل الرقم (٦)

٦	٦	٦	٦	٦

مراجعة

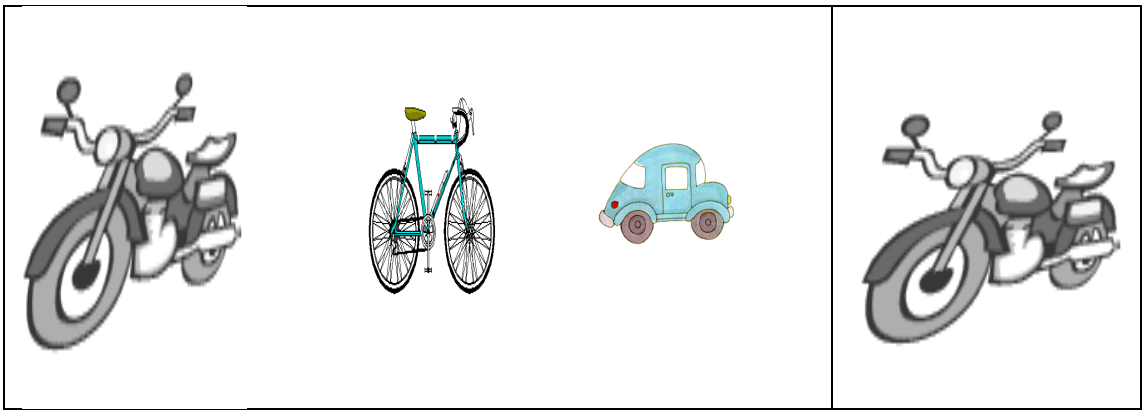

** ضع ◯ حول الشكل المشابه:

** ضع ◯ حول الشكل المختلف:

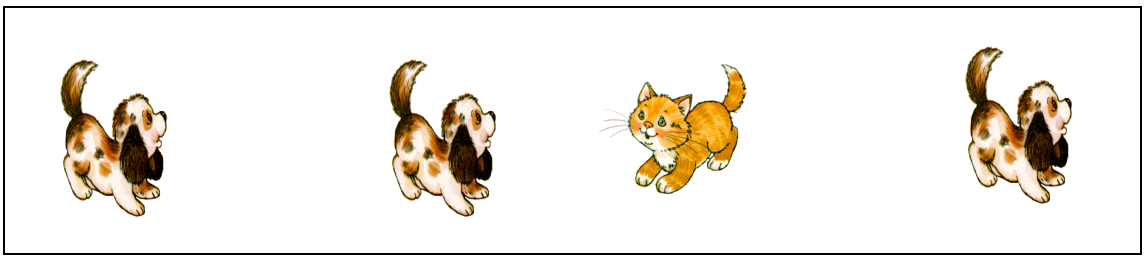

** صل ولون الأشكال يا فنان:

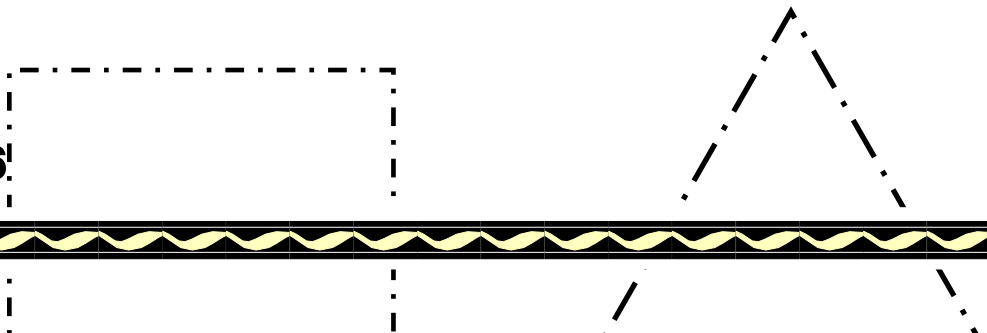

** ضع ◯ل الرقم المناسب

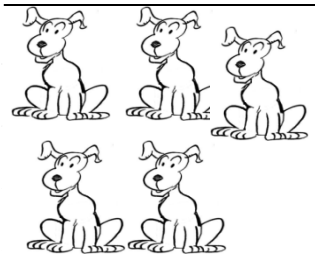	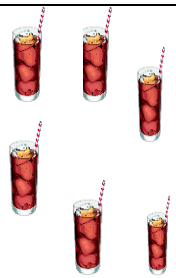	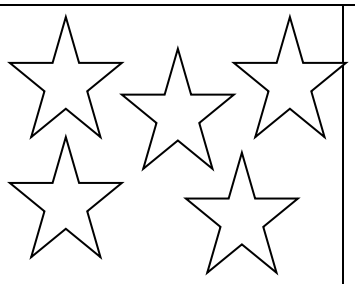	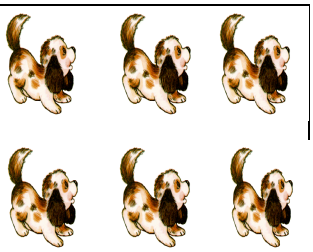
٥ ٦	٥ ٦	٥ ٦	٥ ٦

** أكتب الرقم المناسب أسفل الصورة:

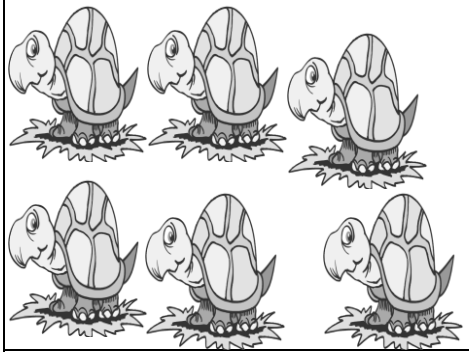	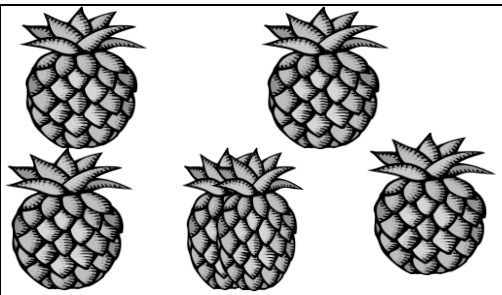
◯	◯

** أحصر وفق الرقم

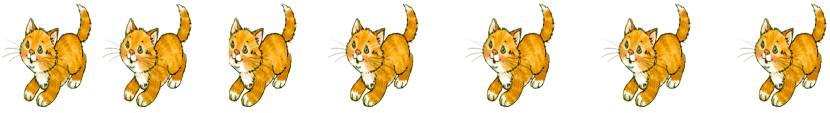	٦
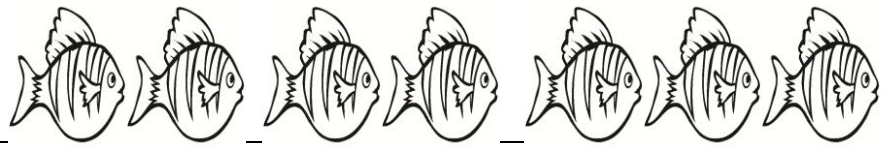	٥

**أكتب بخطك الجميل الرقم

٥	٥	٦	٦

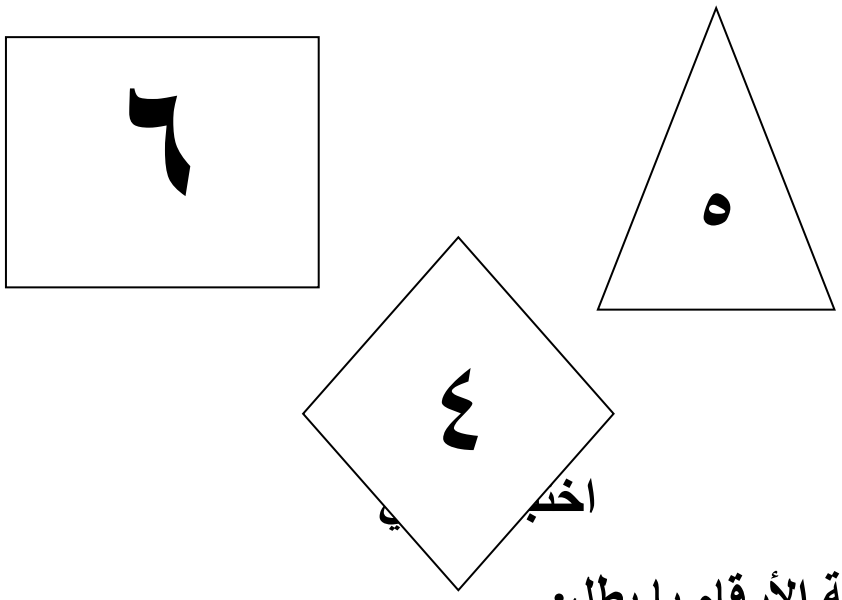

**هيا أيها البطل لون الشكل الذي يحتوي على الرقم (٥) والرقم (٦)

اختب

** أكمل كتابة الأرقام يا بطل:

١					

** وصل الصورة مع الرقم المناسب يا أمير:

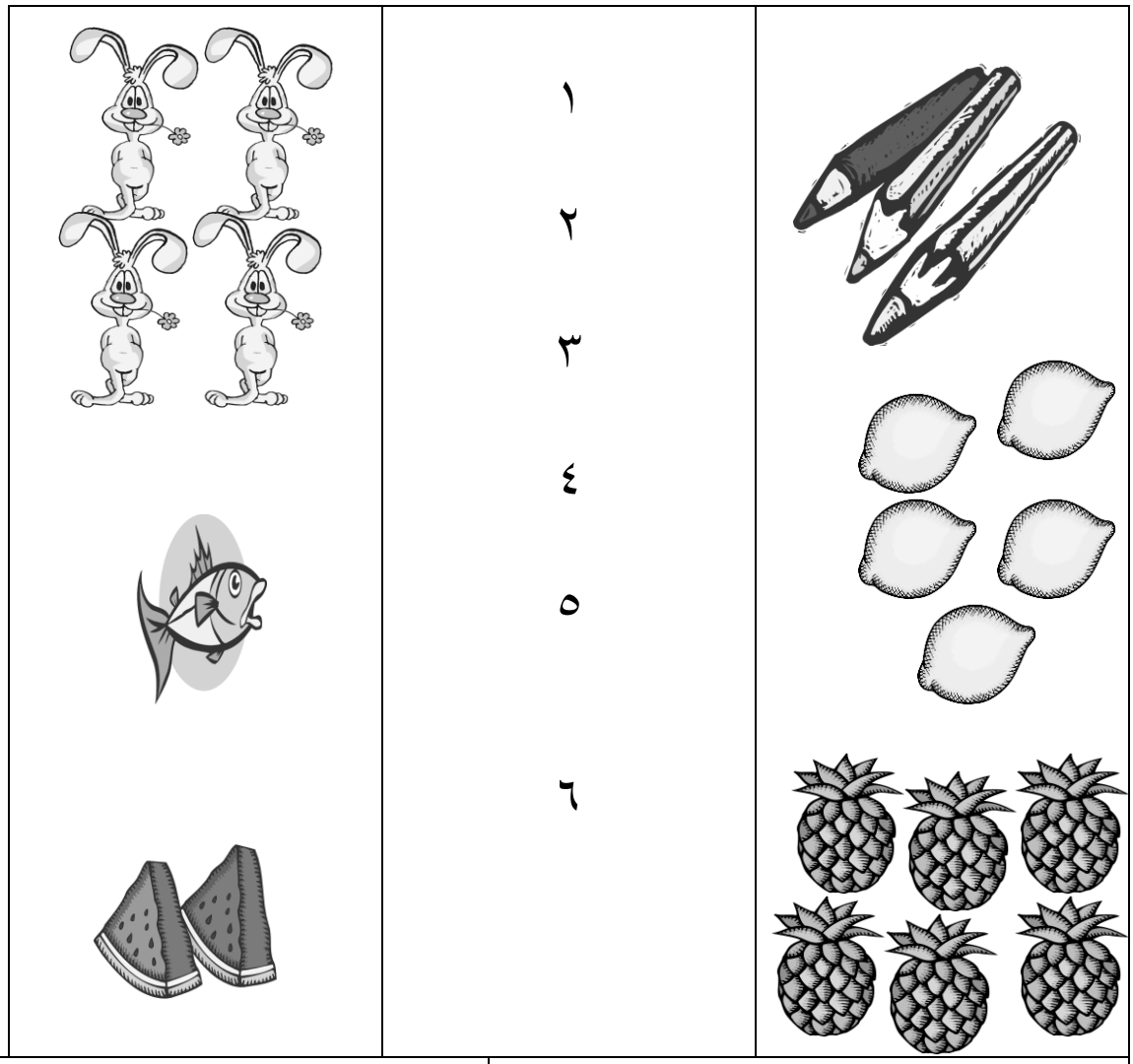

لون الرقم (٧) يا فنان

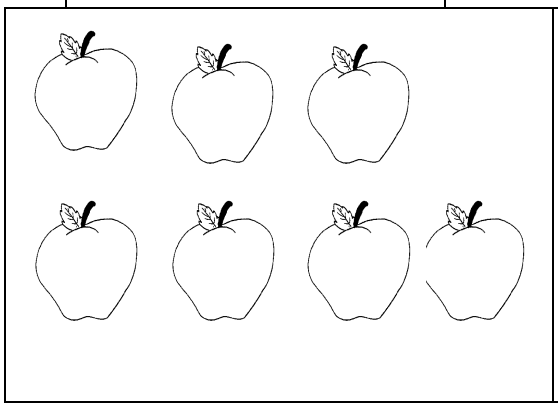

** أكتب العدد المناسب أسفل الصورة

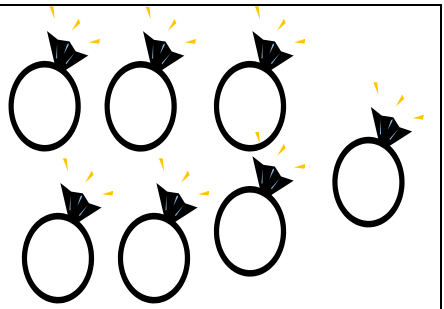	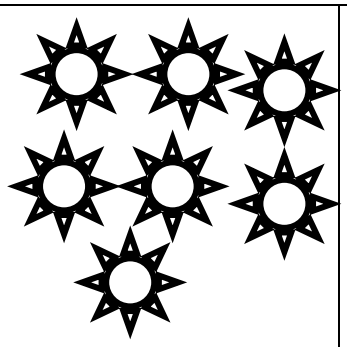	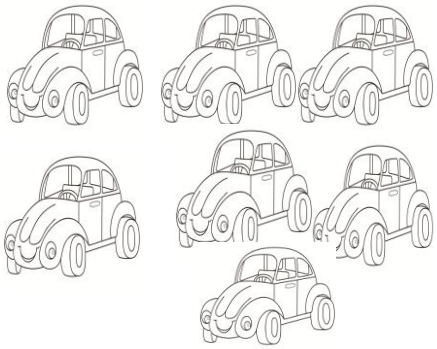

**ضع ◯ حول العدد (٧):

٤ ٧ ٤ ٩ ٦ ٥ ٧ ٨ ٣ ٧

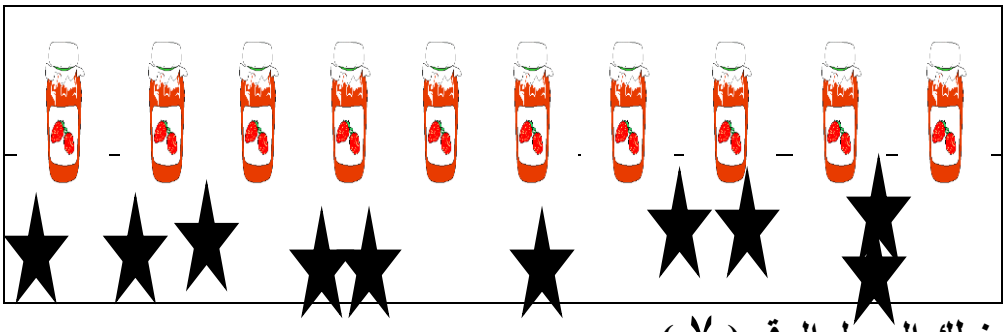

** أحصر العدد (٧) من كل مجموعة

**أكتب بخطك الجميل الرقم (٧)

٧	٧	٧	٧	٧

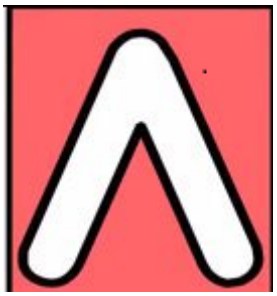

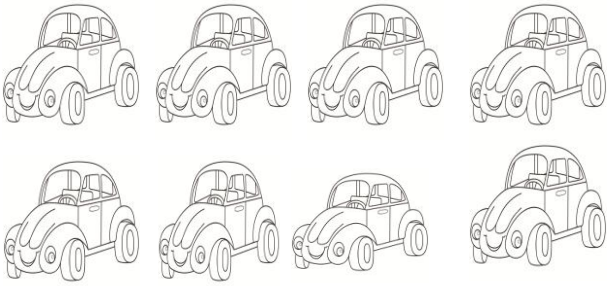

لون الرقم (٨) يا فنان

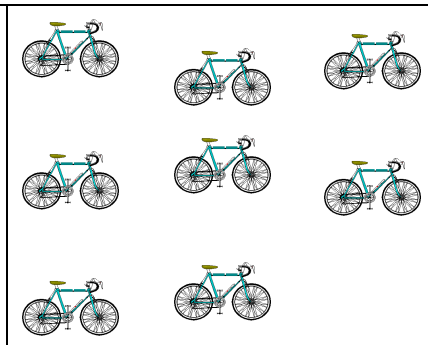

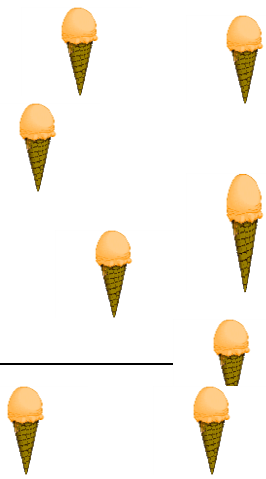

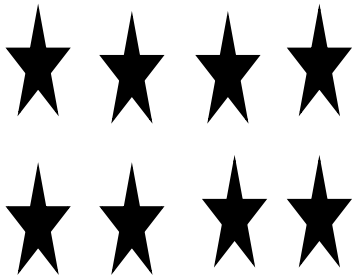

** أكتب العدد المناسب أسفل الصورة:

**ضع ◯ حول العدد (٨):

٤ ٧ ٨ ١ ٦ ٨ ٥ ٨ ٣

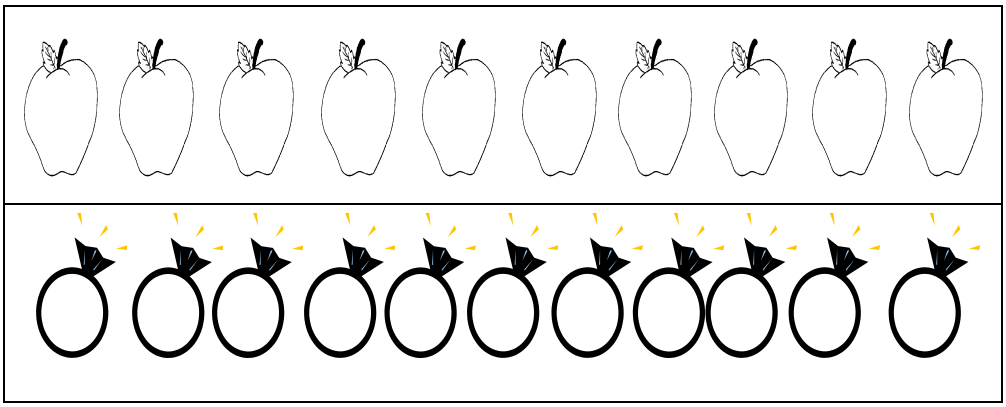

** أحصر وفق العدد (٨) من كل مجموعة

** أكتب بخطك الجميل الرقم (٨)

٨	٨	٨	٨	٨

مراجعة

****أكمل كتابة الأرقام**

							١

**** ضع ◯ حول الرقم المناسب**

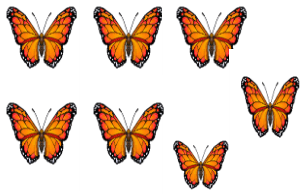	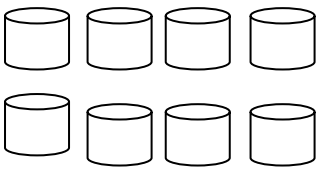	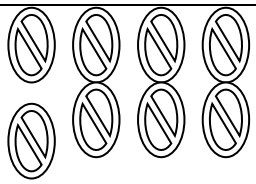	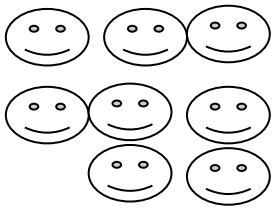
٧ ٨	٧ ٨	٧ ٨	٧ ٨

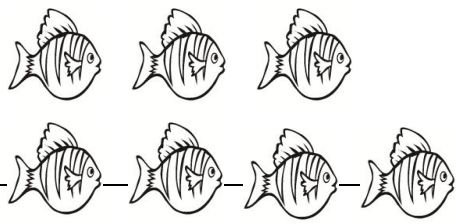

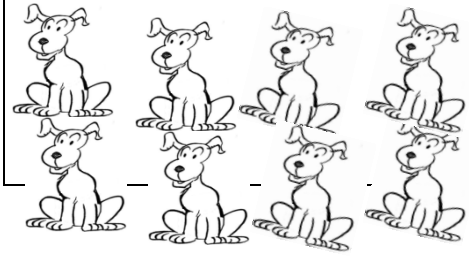

**** أكتب الرقم المناسب أسفل الصورة:**

** أحصر وفق الرقم

٧	△ △ △ △ △ △ △ △
٨	☼ ☼ ☼ ☼ ☼ ☼ ☼ ☼ ☼ ☼

**أكتب بخطك الجميل الرقم

٧	٨	٧	٨

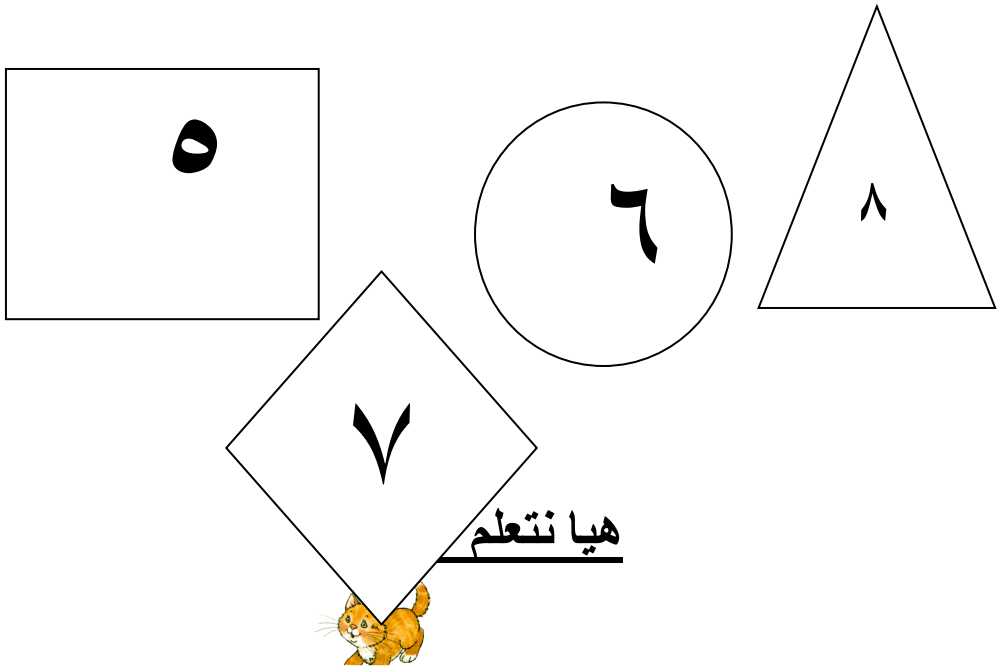

**هيا أيها البطل لون الشكل الذي يحتوي على الرقم (٧) والرقم (٨)

هيا نتعلم

**** هيا نجمع:**

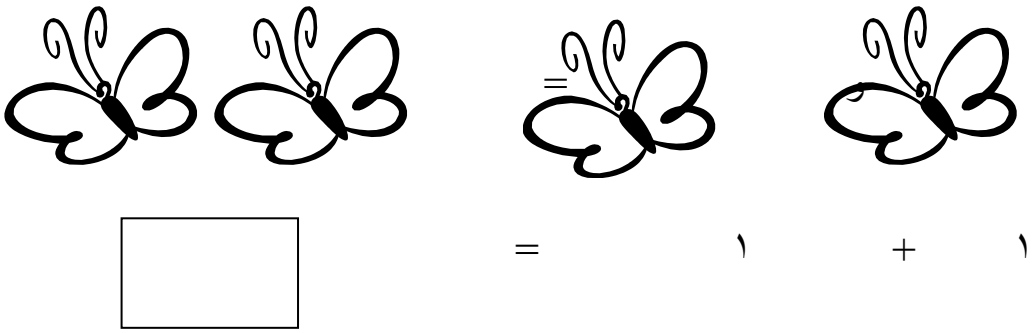

١ + ١ =

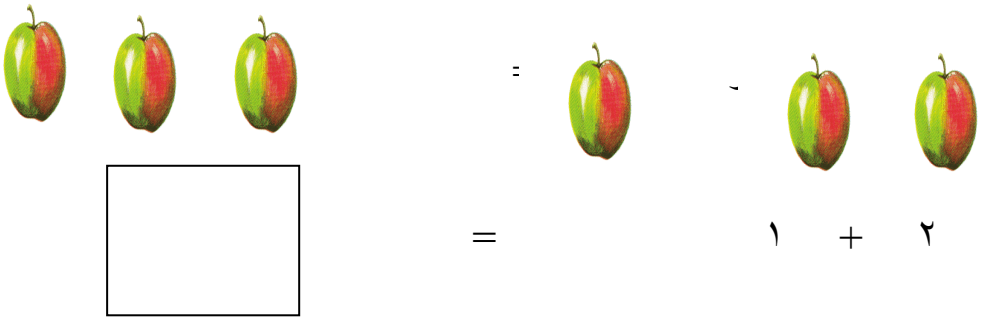

٢ + ١ =

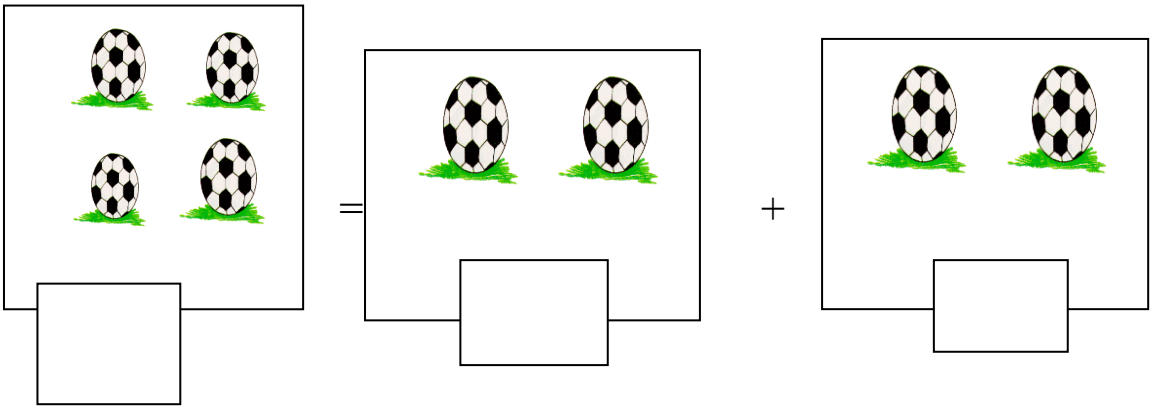

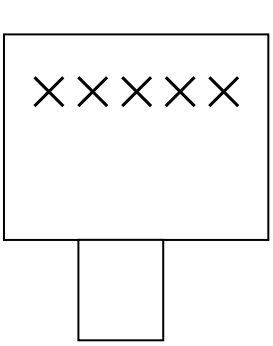

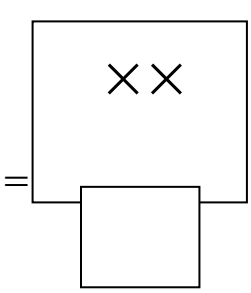

لون الرقم (٩) يا فنان

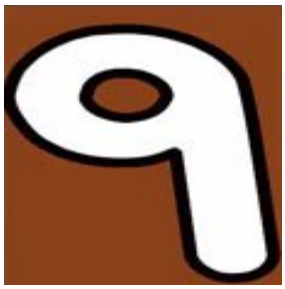

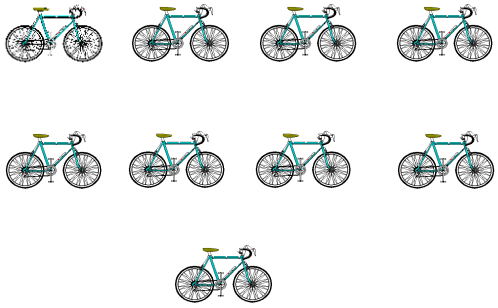

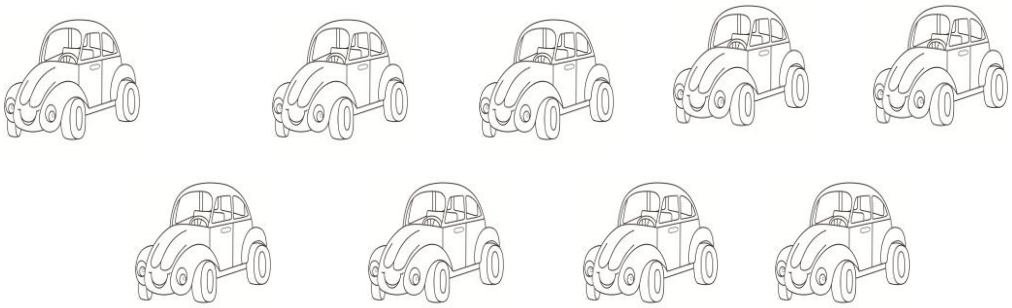

** أكتب العدد المناسب أسفل الصورة:

**ضع دائرة حول العدد (٩):

٩ ٧ ٩ ٤ ٣ ٨ ٩ ٧ ٩ ٦

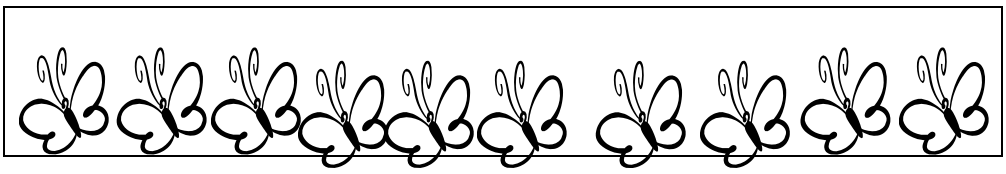

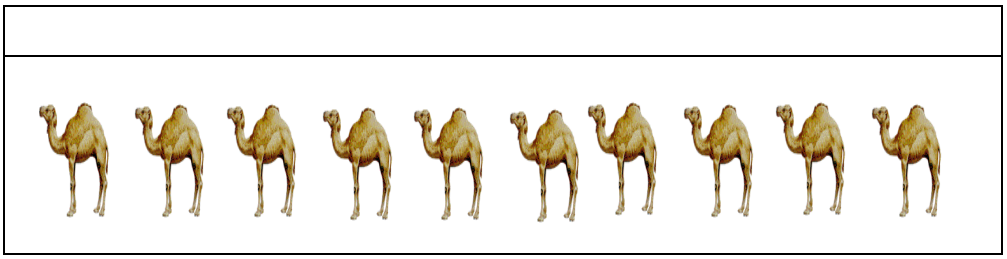

** أحصر وفق العدد (٩) من كل مجموعة

أكتب بخطك الجميل الرقم (٩)

٩	٩	٩	٩	٩

لون الرقم (٠) يا فنان	الرقم صفر (٠) يدل على اللاشيء أي الفارغ

** أكتب العدد المناسب أسفل الصورة:

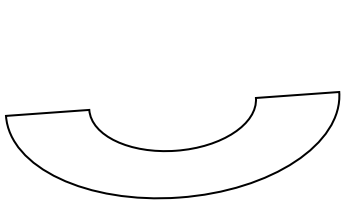	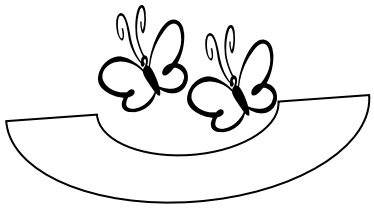
٣ ٢ ١	٣ ٢ ١

**ضع دائرة حول العدد (٠):

٩ ٨ ٠ ١ ٣ ٤ ٠ ٢ ٠ ١

** أكتب بخطك الجميل الرقم (٠)

٠	٠	٠	٠	٠

لون الرقم (١٠) يا فنان 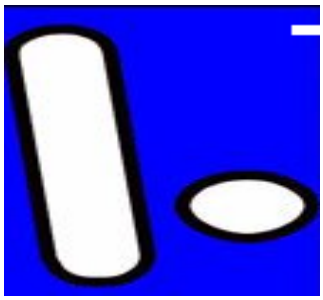	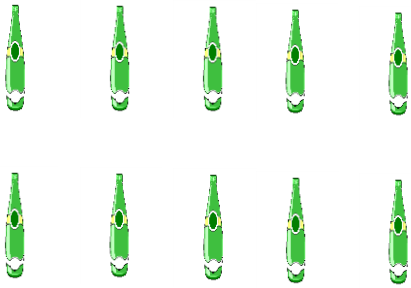

**** أكتب العدد المناسب أسفل الصورة:**

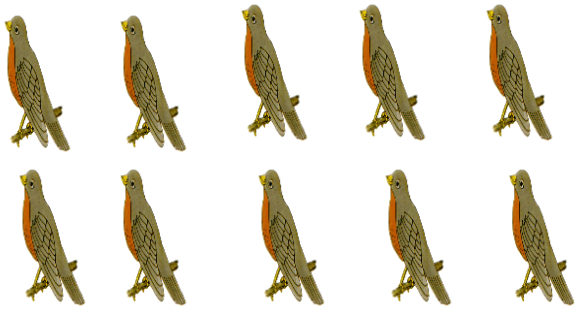
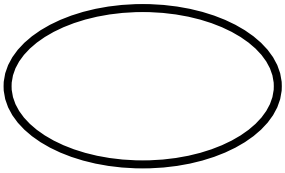

**** ضع ◯ حول العدد (١٠):**

٥	٣	١٠	٩	١٠	٥	٣	١٠	٨	١

****أكتب بخطك الجميل الرقم (١٠)**

١٠	١٠	١٠	١٠	١٠

مراجعة

** أكمل كتابة الأرقام:

١									

٣	

	٨

**ضع ◯ حول الرقم المناسب:

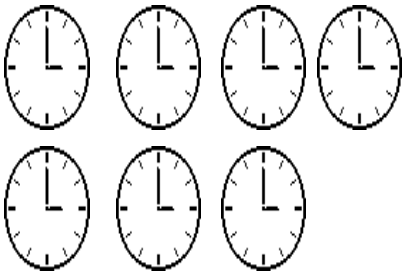		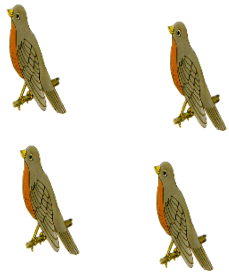
٧ ٨ ٩	٠ ٢ ٤	٤ ٥ ٦

**أكتب الرقم المناسب أسفل الصورة:

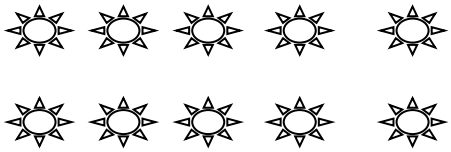	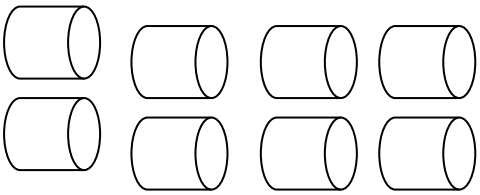

** أكتب يا بطل:

٩	٩	١٠	١٠

**** أحصر وفق الرقم:**

٩	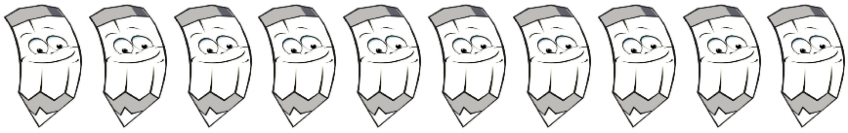
١٠	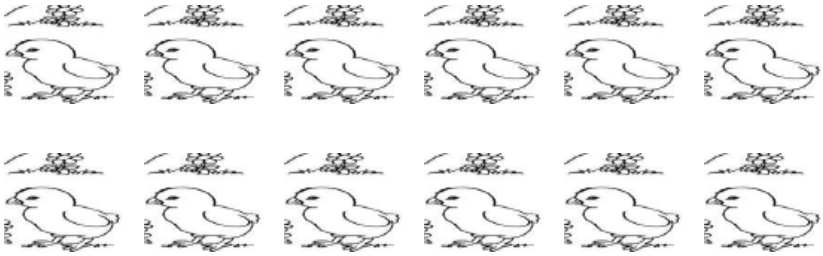

اختبار صفي

**** أكمل كتابة الأرقام يا ملك:**

١									

**** أكتب الرقم اللاحق:**

٤	

	٧

**** أكتب الرقم السابق:**

	٢

	١٠

**** عِد واجمع يا مبدع:**

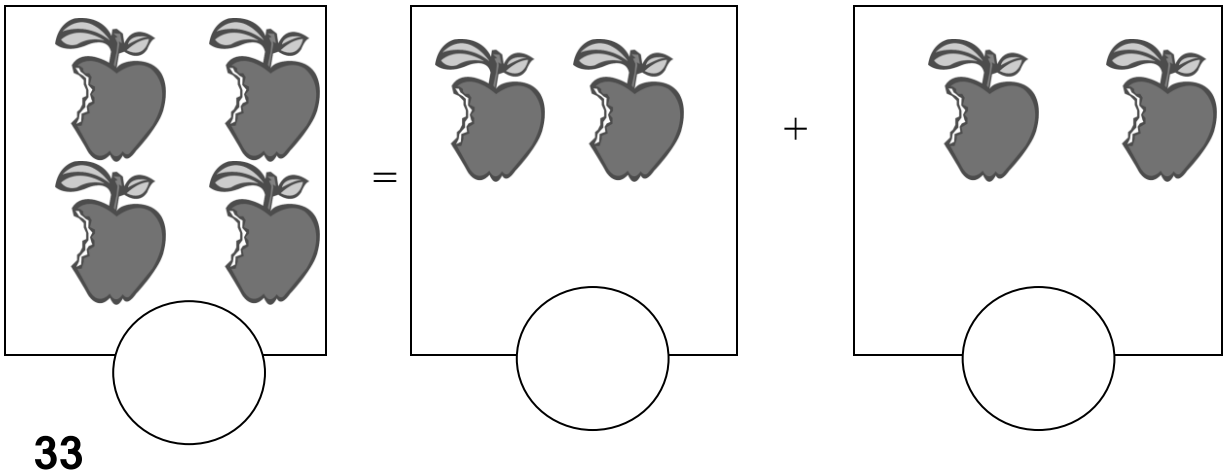

**** عِد واجمع يا مبدع:**

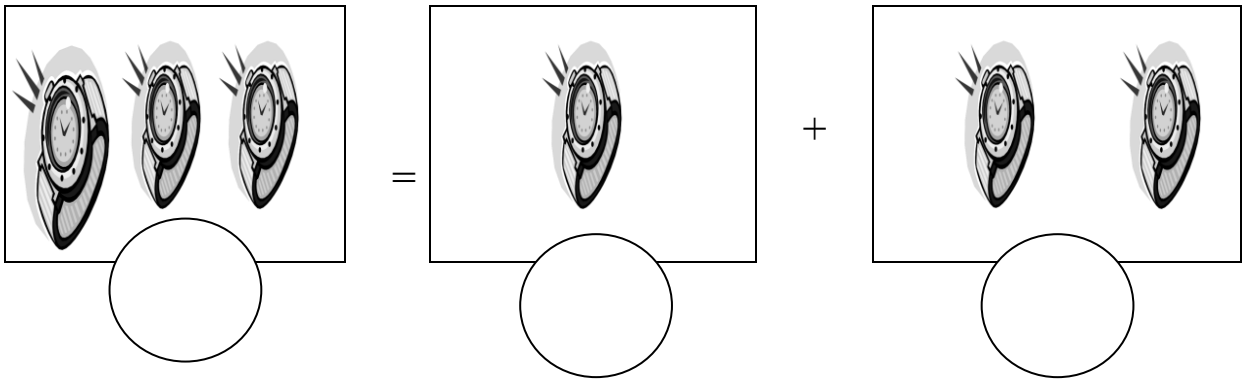

٤ + ٤ =	١ + ١ =
٥ + ٢ =	٣ + ٢ =