أتدرب وأحل المسائل

نظرية فيثاغورس

أجد طول الضلع المجهول في كل مثلث قائم الزاوية مما يأتي (أقرب إجابتي لأقرب جزء من عشرة إذا لزم الأمر):

1) 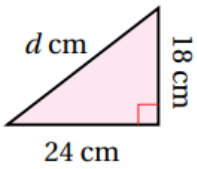

$d = 30$

2) 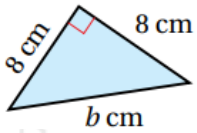

$b \approx 11.3$

3) 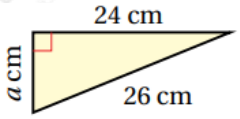

$a = 10$

4) 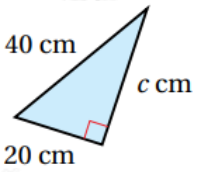

$c \approx 34.6$

5) 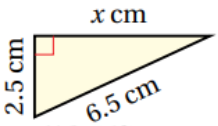

$x = 6$

6) 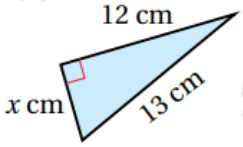

$x = 5$

أحدد ما إذا كان المثلث المعطاة أطوال أضلاعه في كل مما يأتي قائم الزاوية أم لا:

7) 3, 4, 6 قائم

8) 12, 35, 37 قائم

9) 4, 8, 9 غير قائم

10) 11, 60, 61 قائم

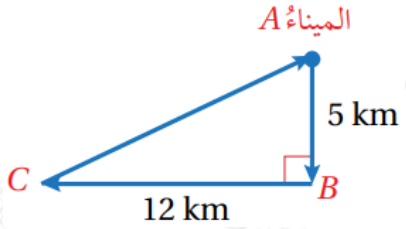

سفن: أبحرت سفينة 5 km من الميناء A باتجاه الجنوب، ثم 12 km باتجاه الغرب، ثم عادت مباشرة إلى الميناء كما في الشكل المجاور:

11) أجد المسافة التي قطعتها السفينة.

30 km

12) أجد المسافة التي تختصرها السفينة لو أبحرت مباشرة من النقطة A إلى النقطة C ذهاباً وإياباً.

4 km

13)

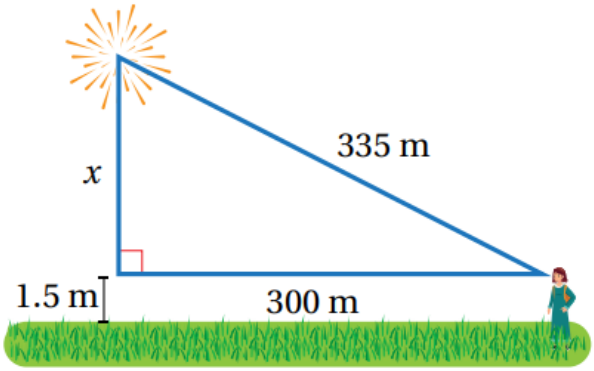

ألعاب نارية: رصدت بثينة عرضاً للألعاب النارية على بعد 335 m مثلما يظهر في الشكل الآتي.

أجد ارتفاع الألعاب النارية عن سطح الأرض.

$x \approx 150.5$ m

14)

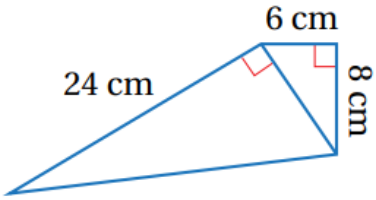

أجد محيط الشكل المجاور.

64 cm

15)

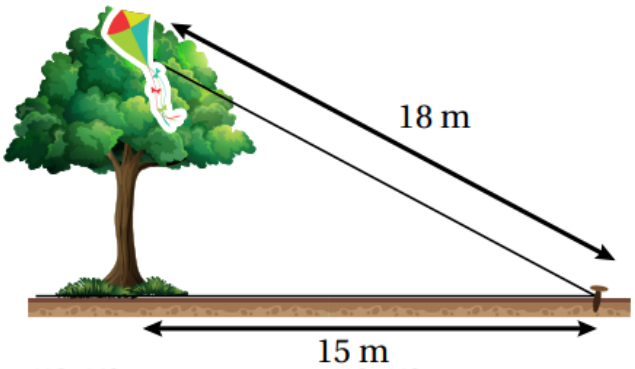

علقت طائرة عبد الله الورقية أعلى شجرة، فربط الخيط في وتد على الأرض يبعد 15 m عن قاعدة الشجرة مثلما يظهر في الشكل الآتي. إذا كان طول خيط الطائرة 18 m فأجد ارتفاع الشجرة.

9.9 m تقريبًا.

16)

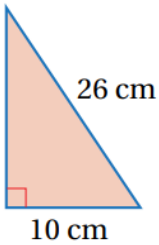

أجد مساحة المثلث المجاور.

120 cm

17) أعود إلى فقرة (أستكشف) بداية الدرس، وأحل المسألة.

16.6 m تقريبًا.