إجابات كتاب التمارين

الأشكال الرباعية

1 أَصَنِّفُ الْأَشْكالَ الرُّباعِيَّةَ الْآتِيَةَ حَسْبَ أَضْلاعِها وَزَواياها:

الشَّكْلُ	شَكْلٌ رُباعِيٌّ	مُتَوازي أَضْلاعٍ	شِبْهُ مُنْحَرِفٍ
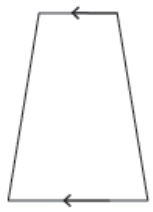			✓
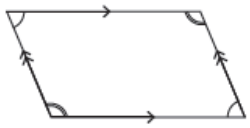		✓	
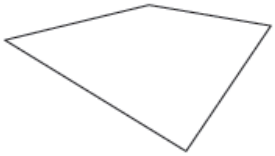	✓		

2 هَلْ يُمْكِنُني رَسْمُ شِبْهِ مُنْحَرِفٍ فيهِ 3 زَوايا قائِمَةٍ؟ أُبَرِّرُ إِجابَتِي. لا؛ لأنّه سيصبح مستطيلًا.

أُكْمِلُ الرَّسْمَ بِاسْتِعْمالِ الْمِسْطَرَةِ؛ لِأَحْصُلَ عَلى شَكْلٍ شِبْهِ مُنْحَرِفٍ في كُلٍّ مِمّا يَأْتي:

3

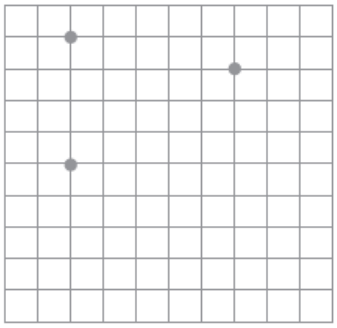

تختلف الرسوم.

4

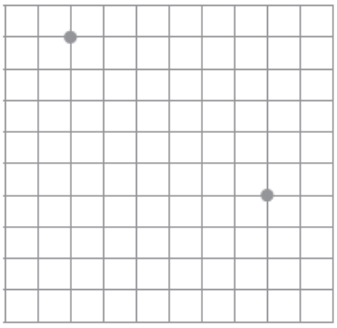

تختلف الرسوم.

5

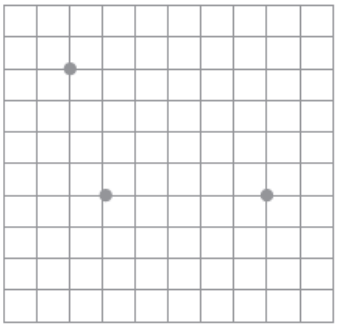

تختلف الرسوم.