أسئلة كتاب التمارين

الضرب في 2

أَكْتُبُ جُمْلَةَ الضَّرْبِ الْمُناسِبَةَ:

1 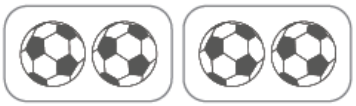

2 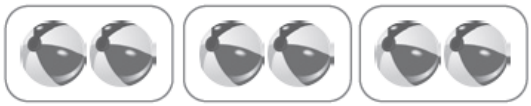

2 × 2 = 4

3 × 2 = 6

أَضَعُ الْعَدَدَ الْمُناسِبَ في ☐ لِأُكْمِلَ جُمْلَةَ الضَّرْبِ:

3 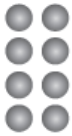

4 × 2 = 8

4 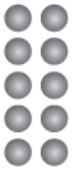

5 × 2 = 10

أَرْسُمُ شَبَكَةً لِأَجِدَ ناتِجَ الضَّرْبِ:

5 × 2 = 10

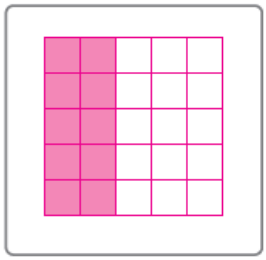

6 3 × 2 = 6

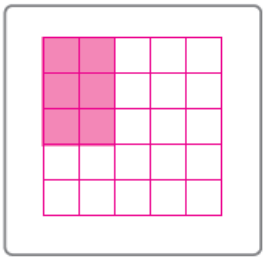

أَرْسُمُ عَدَدَ الْقَفَزاتِ الْمُناسِبَ عَلى خَطِّ الْأَعْدادِ الَّتي تُناسِبُ جُمْلَةَ الضَّرْبِ، ثُمَّ أَجِدُ ناتِجَ الضَّرْبِ:

7 5 × 2 = 10

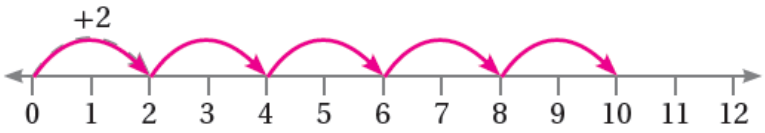

8 4 × 2 = 8

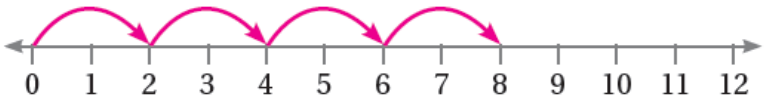