أتحقق من فهمي

السنتيمتر

أَتَحَقَّقُ مِنْ فَهْمي

أَبْحَثُ عَنِ الْأَشْياءِ الْآتِيَةِ، ثُمَّ أُقَدِّرُ طولَ كُلٍّ مِنْها، ثُمَّ أَجِدُ قِياسَهُ بِالسَّنْتيمِتْراتِ:

الشَّيْءُ	التَّقْديرُ	الْقِياسُ
1 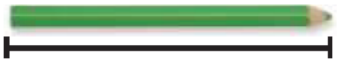	4 cm	4 cm
2 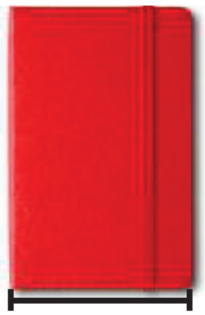	3 cm	3 cm
3 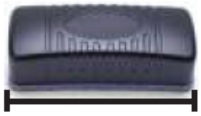	2 cm	2 cm

أَحُلُّ الْمَسْأَلَةَ

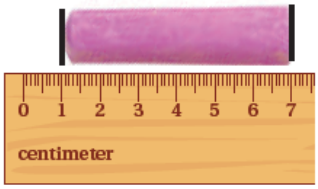

4 أَكْتَشِفُ الْخَطَأَ: قاسَتْ هَلا طولَ الطَّبْشورَةِ الْمُجاوِرَةِ، فَقالَتْ: إِنَّها تُساوي 7cm، أَكْتَشِفُ الْخَطَأَ الَّذي وَقَعَتْ فيهِ هَلا، وَأُصَحِّحُهُ.

طول الطبشورة 6 cm لانه كان يجب عليها أن تبدأ القياس من العدد 0 وليس العدد 1