أسئلة تراكمية

القياس

أَكْتُبُ الْعَدَدَ بِالصّورَةِ التَّحْليلِيَّةِ:

1 516 = 500 + 10 + 6

2 748 = 700 + 40 + 8

أَكْتُبُ الْعَدَدَ الْواقِعَ بَيْنَ عَدَدَيْنِ في الْفَراغِ:

3 602, 603, 604

4 880, 881, 882

أُقَدِّرُ ناتِجَ الْجَمْعِ بِالتَّقْريبِ إِلى أَقْرَبِ 10:

5 352 + 466 ⟶ 350 + 470 = 820

6 896 + 112 ⟶ 900 + 110 = 1010

أَكْتُبُ جُمْلَةَ الضَّرْبِ الَّتي تُمَثِّلُ الْجُزْءَ الْمُلَوَّنَ:

7 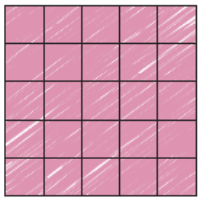

5 × 5 = 25

8 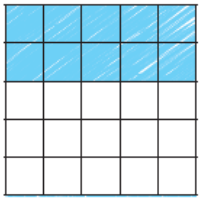

2 × 5 = 10

أُوَزِّعُ أَرْبَعاتٍ، ثُمَّ أُكْمِلُ جُمْلَةَ الْقِسْمَةِ:

9 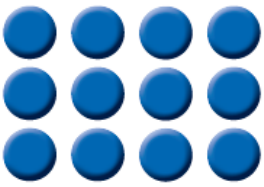

12 ÷ 4 = 3

10 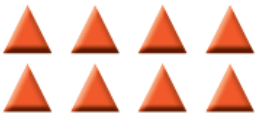

8 ÷ 4 = 2

أَكْتُبُ الْكَسْرَ الَّذي يُمَثِّلُ الْجُزْءَ الْمُلَوَّنَ، ثُمَّ أَقْرَؤُه:

11 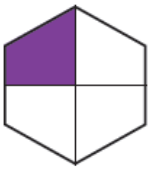

$\frac{1}{4}$

12 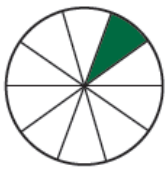

$\frac{1}{10}$