# أسئلة كتاب التمارين

## المجسمات

**1**

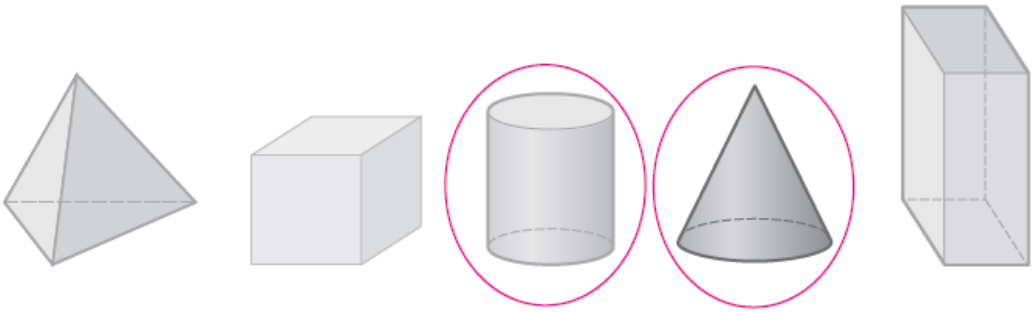

أُحَوِّطُ الْأَشْكالَ الَّتي لَها سُطوحٌ مُنْحَنِيَةٌ:

**2**

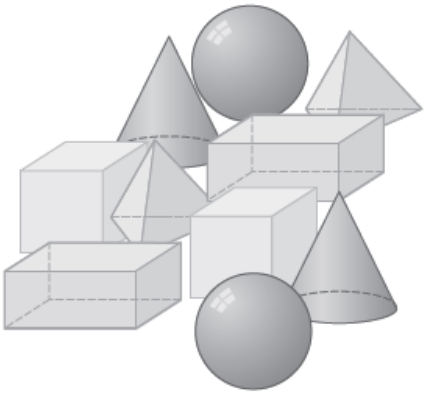

أَكْتُبُ أَسْماءَ الْمُجَسَّماتِ الَّتي أَراها في الشَّكْلِ الْمُجاوِرِ:

المجسمات هي: كرة، هرم، مخروط، متوازي مستطيلات، مكعب.

**3** أُحَوِّطُ الْمُجَسَّماتِ الَّتي تُطابِقُ الْوَصْفَ:

| | |
|---|---|
| لَها سُطوحٌ مُنْحَنِيَةٌ فَقَطْ. | 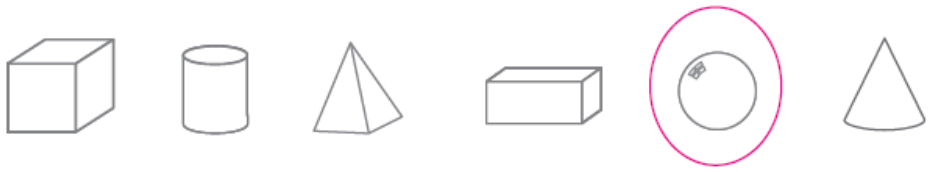 |
| لَها سُطوحٌ مُسْتَوِيَةٌ فَقَطْ. | 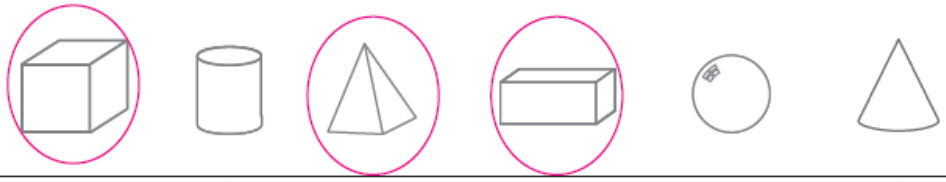 |
| لَها سُطوحٌ مُنْحَنِيَةٌ وَسُطوحٌ مُسْتَوِيَةٌ. | 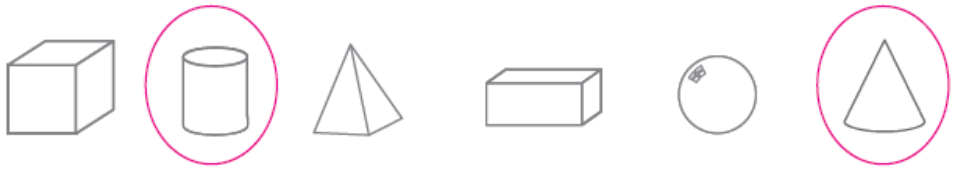 |

**4** أُوَضِّحُ الِاخْتِلافَ بَيْنَ الْمُكَعَّبِ وَمُتَوازي الْمُسْتَطيلاتِ. المكعب جميع أوجهه متطابقة.