اختبار نهاية الوحدة التمهيدية

الأعداد حتى 20

أَعُدُّ الْأَشْياءَ، وَأَقْرَأُ الْعَدَدَ، ثُمَّ أَكْتُبُهُ:

1 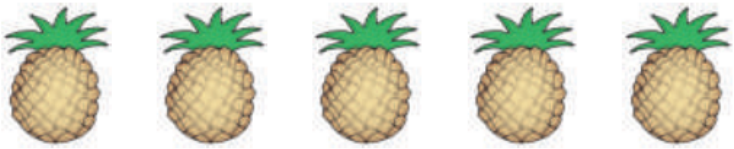 5

2 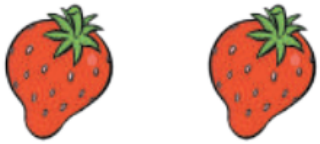 2

3 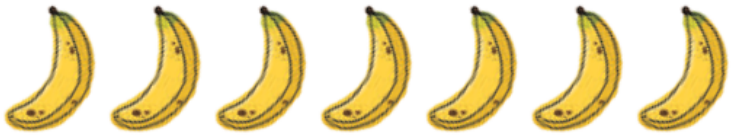 7

4 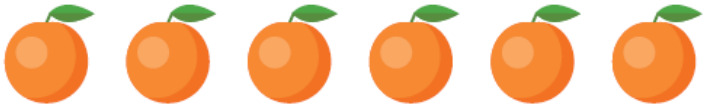 6

5 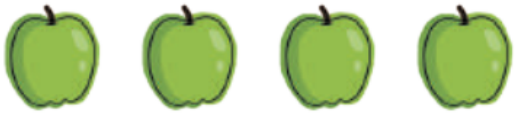 4

6 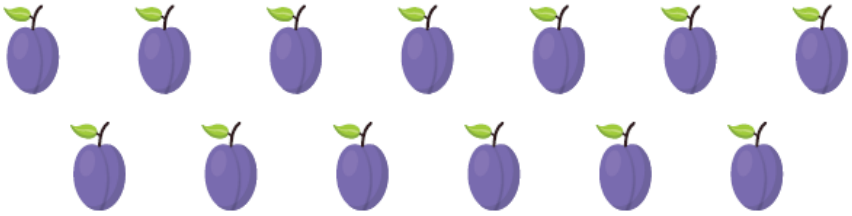 13

7 أَرْسُمُ ★ بِحَسَبِ الْعَدَدِ:

5	3	1	8
★★ ★★ ★	★ ★ ★	★	★★ ★★ ★★ ★★

8 أَكْتُبُ الْعَدَدَ الْمَفْقودَ:

2	3	4	5	6	7	8	9

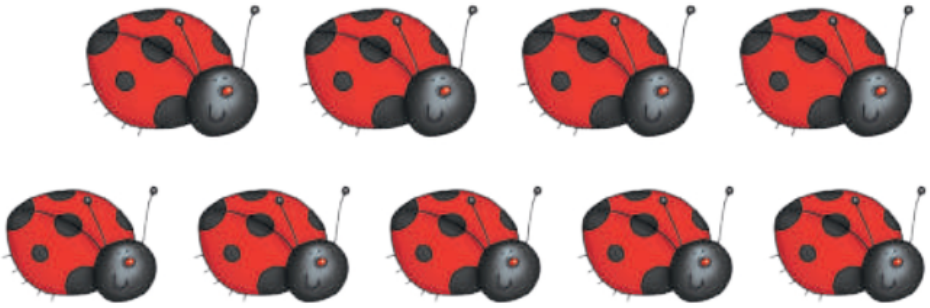

9 أُحَوِّطُ الْعَدَدَ الْمُناسِبَ:

8 9 10