أسئلة كتاب التمارين

تمثيل البيانات بالصور

1 يُبَيِّنُ الْجَدْوَلُ الْآتي الْحَيْواناتِ الْبَرِّيَّةَ المَوجودَةَ في إِحْدى حَدائِقِ الْحَيْواناتِ: أُمَثِّلُ هَذِهِ الْبَياناتِ بِاسْتِخْدامِ الصُّوَرِ.

الْحَيْوانُ	الْعَدَدُ
فيلٌ	6
أَسَدٌ	8
نَمِرٌ	4
دُبٌّ	2

الْحَيْواناتُ الْبَرِّيَّةُ	
فيلٌ	▲ ▲ ▲
أَسَدٌ	▲ ▲ ▲ ▲
نَمِرٌ	▲ ▲
دُبٌّ	▲
الْمِفْتاحُ: كُلُّ ▲ تُمَثِّلُ حَيْوانَيْنِ اثْنَيْنِ.	

أُمَثِّلُ بِالصُّوَرِ الْبَياناتِ الْآتِيَةَ الَّتي تُبَيِّنُ الدَّرْسَ الْمُفَضَّلَ لِمَجْموعَةٍ مِنَ الطَّلَبَةِ:

2 9 أَطْفالٍ يُفَضِّلونَ اللُّغَةَ الْعَرَبِيَّةَ.

3 12 طِفْلًا يُفَضِّلونَ الرِّياضِيّاتِ.

4 6 أَطْفالٍ يُفَضِّلونَ الْعُلومَ.

5 5 أَطْفالٍ يُفَضِّلونَ اللُّغَةَ الْإِنْجليزِيَّةَ.

الدَّرْسُ الْمُفَضَّلُ	
اللُّغَةُ الْعَرَبِيَّةُ	★ ★ ★ ★ ½
رِياضِيّاتٌ	★ ★ ★ ★ ★ ★
عُلومٌ	★ ★ ★
لُغَةٌ إِنْجليزِيَّةٌ	★ ★ ½
الْمِفْتاحُ: كُلُّ ★ تُمَثِّلُ طالِبَيْنِ.	

6 أَكْتُبُ 3 مَعْلوماتٍ يُمْكِنُ مَعْرِفَتُها مِنَ الْجَدْوَلِ الْمُجاوِرِ. إجابات متنوعة مثلا مقارنات بين مكونات الجدول