إجابات أتحقق من فهمي

الاقترانات المتشعبة

أتحقَّق من فهمي صفحة 10

إذا كان: $f(x) = \begin{cases} x+1 & ,x<1 \\ 3-x & ,x>1 \end{cases}$ ، فأُجيب عن الأسئلة الآتية:

a) أُحدِّد مجال $f(x)$.

b) أجد قيمة كلٍّ من: $f(-1)$، و $f(1)$، و $f(3)$.

c) أُمثِّل الاقتران $f(x)$ بيانيًّا، ثم أُحدِّد مداه.

1) المجال هو جميع قيم x الحقيقية ما عدا العدد 1

$f(1)$ ، $f(-1) = 0$ 2) غير معرف ، $ff(3) = 0$

3)

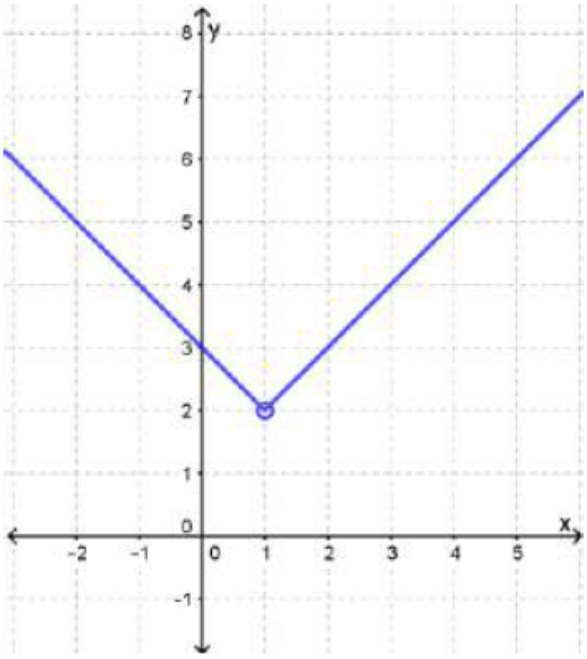

المدى هو جميع قيم y التي تنتمي للفترة $(2,\infty)$

أتحقَّق من فهمي صفحة 11

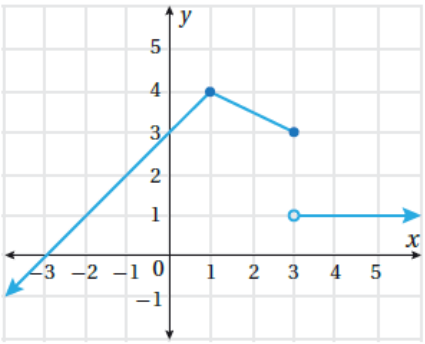

أكتب قاعدة الاقتران المتشعب المُمثَّل بيانيًّا في الشكل المجاور.

$$f(x) = \begin{cases} x + 3\,, & x \le 1 \\ -0.5x + 4.5\,, & 1 < x \le 3 \\ 1\,, & x > 3 \end{cases}$$

أتحقَّق من فهمي

قرَّرت إدارة أحد المستشفيات الخاصة زيادة الرواتب الشهرية للأطباء والطبيبات وَفق الأسس الآتية:

- زيادة الرواتب التي تقل عن JD 700 بنسبة 15%.
- زيادة الرواتب التي تتراوح بين JD 700 وأقل من JD 1000 بنسبة 10%.
- زيادة الرواتب التي تبلغ JD 1000 فأكثر مبلغ JD 50.

أكتب اقترانًا متشعبًا يُمكِن استعماله لإيجاد الراتب الجديد لأيِّ طبيب أو طبيبة في هذا المستشفى.

$$P(x) = \begin{cases} 1.15x\,, & x < 700 \\ 1.1x\,, & 700 \le x < 1000 \\ x + 50\,, & x > 1000 \end{cases}$$