أسئلة كتاب التمارين

حالات خاصة من ضرب المقادير الجبرية

أجد ناتج كل مما يأتي بأبسط صورة:

1) $(h - 10)^2$

$h^2 - 20h + 100$

2) $(y - 2x)^2$

$y^2 - 4xy + 4x^2$

3) $(5 - 3x)^2$

$25 - 30x + 9x^2$

أجد ناتج كل مما يأتي بأبسط صورة:

4) $(5c + 2b)(5c + 2b)$

$25c^2 + 20cb + 4b^2$

5) $(r + 8)^2$

$r^2 + 16r + 64$

6) $(2n + 3)^2$

$4n^2 + 12n + 9$

أجد ناتج كل مما يأتي بأبسط صورة:

7) $(m - 7)(m + 7)$

$m^2 - 49$

8) $(2d - 3)(2d + 3)$

$4d^2 - 9$

9) $(2 + xy)(2 - xy)$

$4 - x^2 y^2$

حساب ذهني: أستعمل الحساب الذهني لأجد ناتج كل مما يأتي:

10) 103^2

$(100 + 3)^2 = 10000 + 600 + 9 = 10609$

11) 1007^2

$(1000 + 7)^2 = 1000000 + 14000 + 49 = 1014049$

12) 95^2

$(100 - 5)^2 = 10000 - 1000 + 25 = 9025$

13) 991^2

$(1000 - 9)^2 = 1000000 - 18000 + 81 = 982081$

14) 49 x 51

$(50 - 1)(50 + 1) = 2500 - 1 = 2499$

هندسة: أجد مساحة المنطقة المظللة في كل شكل مما يأتي:

15)

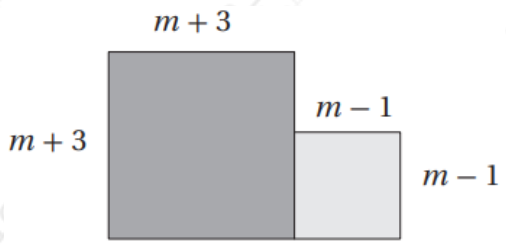

$2m^2 + 4m + 10$

16)

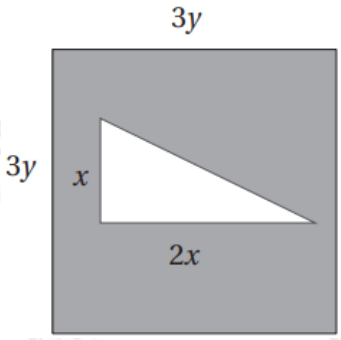

$9y^2 - x^2$

17)

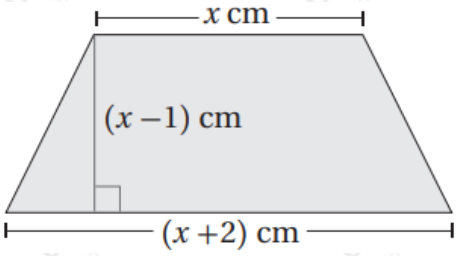

سيارات: يبين الشكل المجاور نافذة سيارة على شكل شبه منحرف.

أكتب مساحة النافذة بدلالة x ، ثم أَجد المساحة عندما $x = 56$

$x^2 - 1,3135$